hand2mind

teach@home

Actividades de matemáticas

Grado 4, Semana 11

Simetría y Patrones

Día	Tema	Páginas
Día 1	Simetría lineal parte 1	2–3
Día 2	Simetría lineal parte2	4–5
Día 3	Figuras Simétricas Parte 1	6–7
Día 4	Figuras Simétricas Parte 1 2	8–9
Día 5	Patrones repetitivos	10–11

La hoja de respuesta de las lecciones de esta semana se pueden encontrar en

Imprimible
Hoja de respuesta
hand2mind-link.com/M4-AK-W11

Permission is granted for limited reproduction of pages for in-home use and not for resale.

© hand2mind, Inc.

Día 1

Mira la lección **día 1**
hand2mind-link.com/M4W11D1

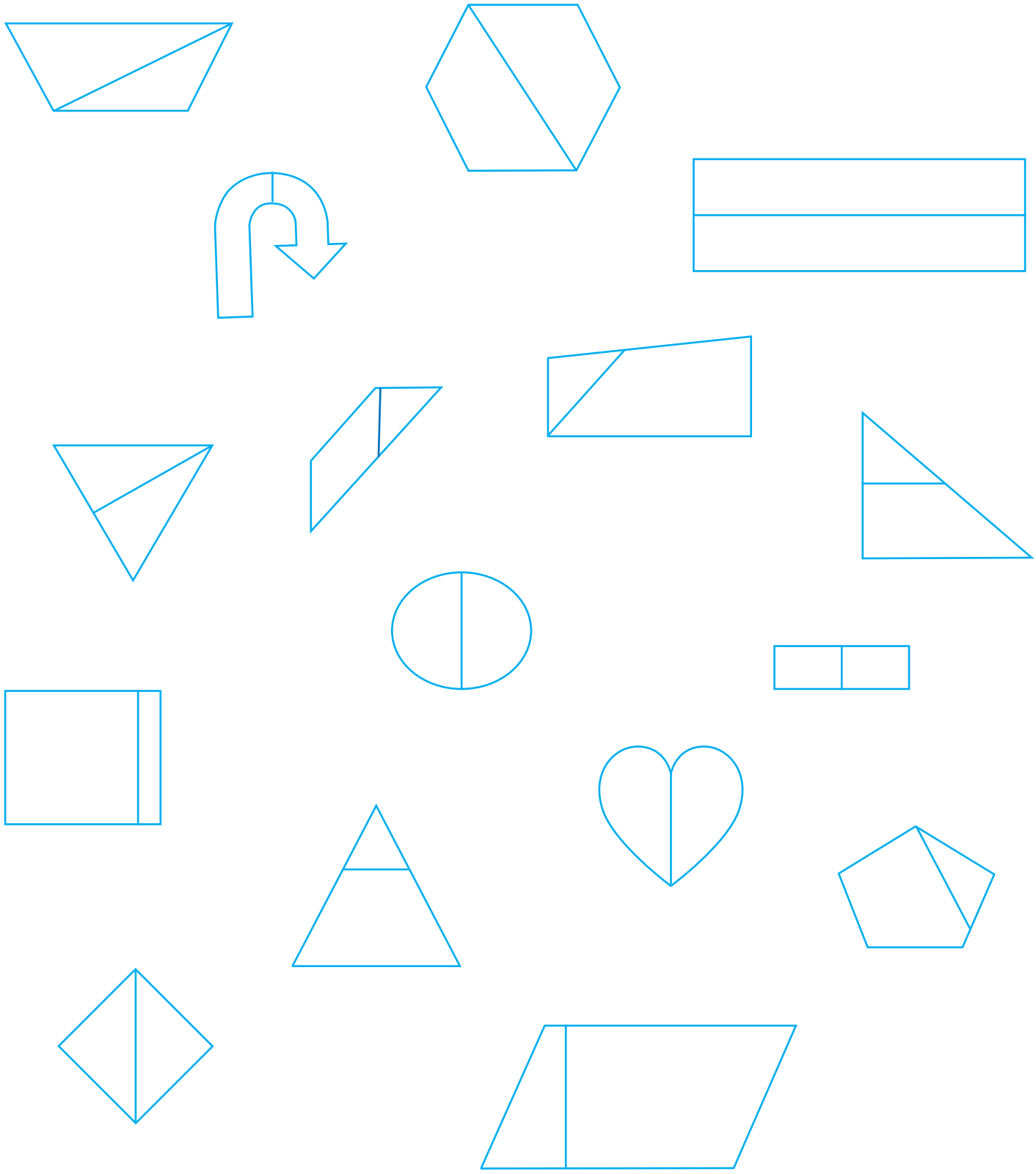

Encierra en un círculo cada forma con una línea de simetría a través de ella.

Día 1 (continuación)

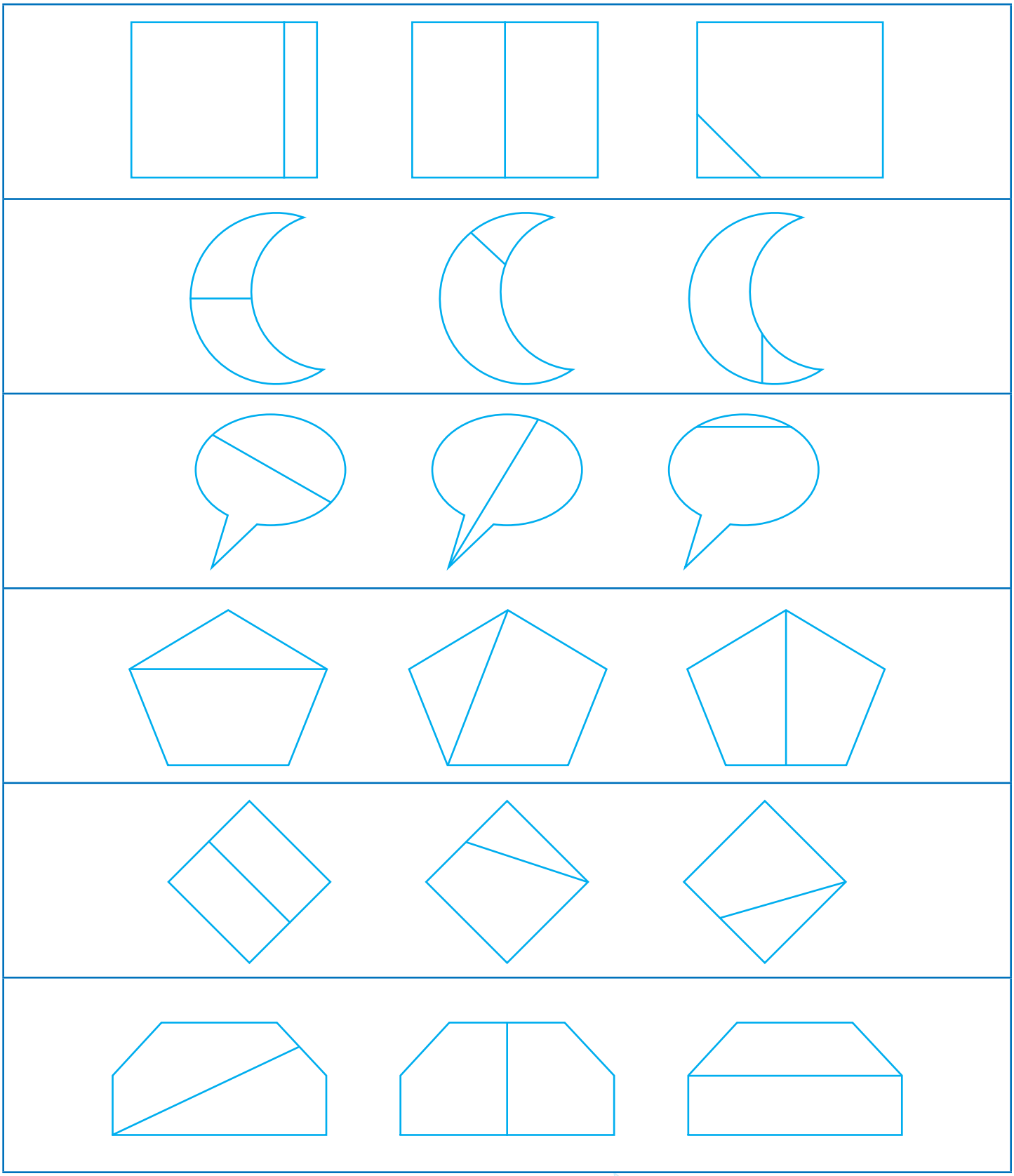

Encierra en un círculo la imagen en cada fila que muestra una línea de simetría para la forma.

Día 2

Mira la lección **día 2**
hand2mind-link.com/M4W11D2

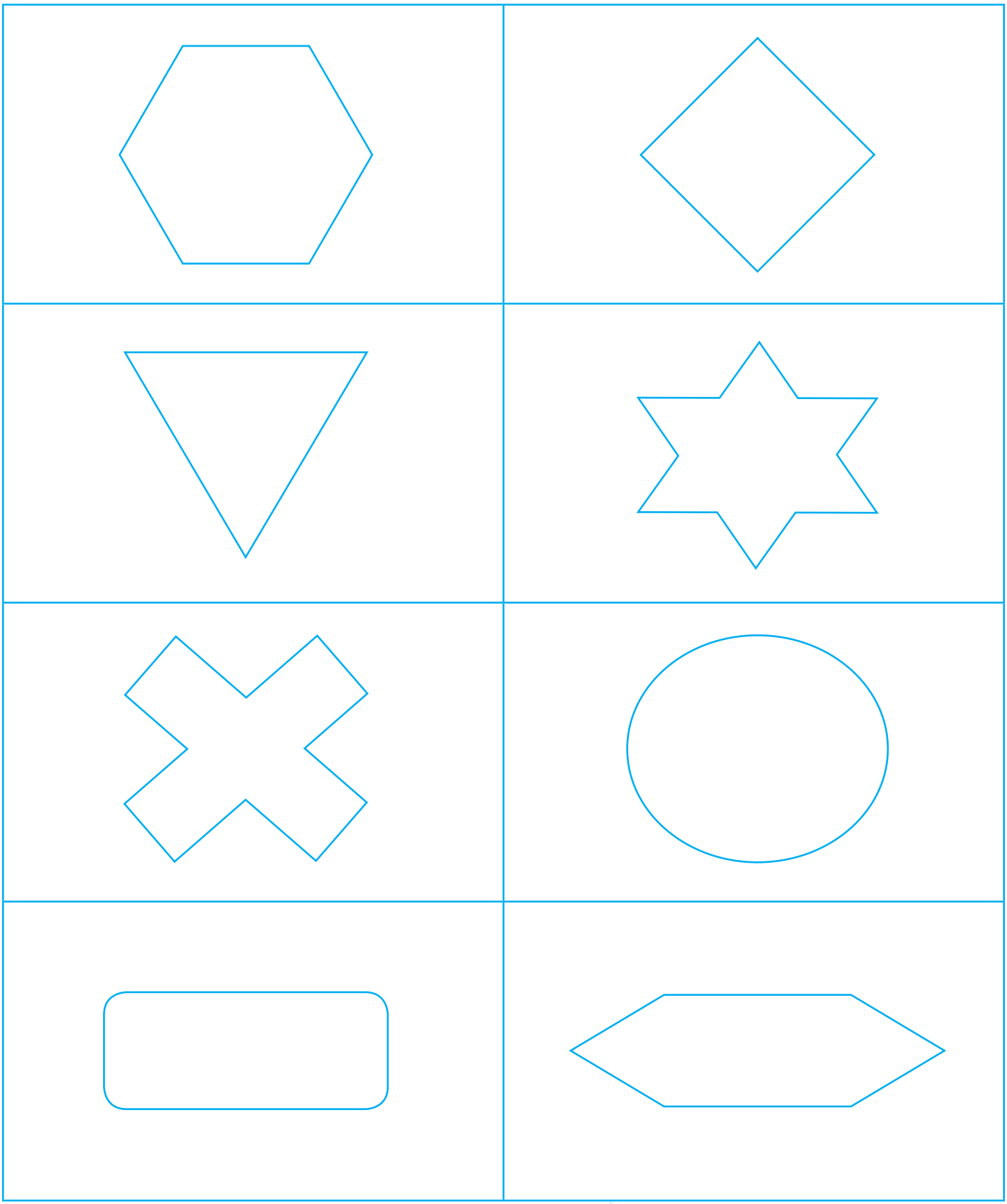

Dibuja 2 líneas de simetría en cada forma a continuación.

Día 2 (continuación)

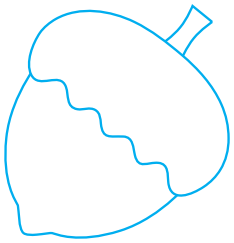

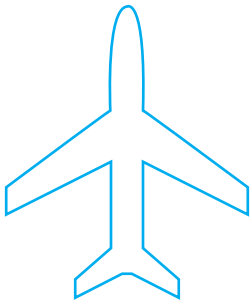

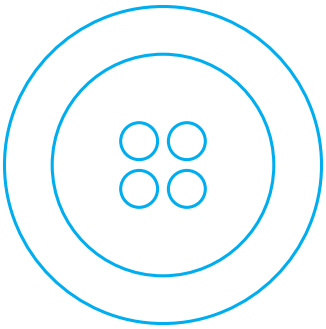

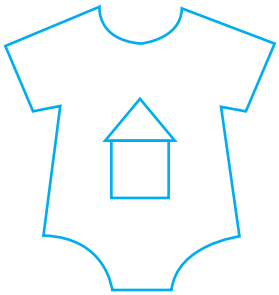

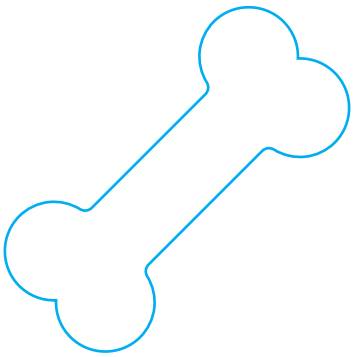

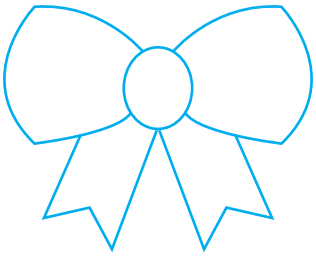

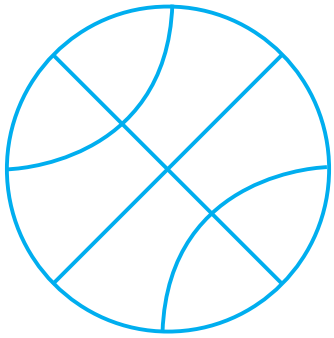

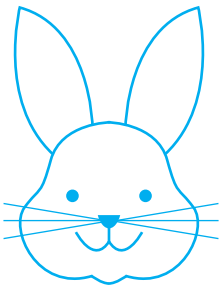

Dibuja una línea de simetría en cada elemento del mundo real a continuación.

Día 3

Mira la lección **día 3**
hand2mind-link.com/M4W11D3

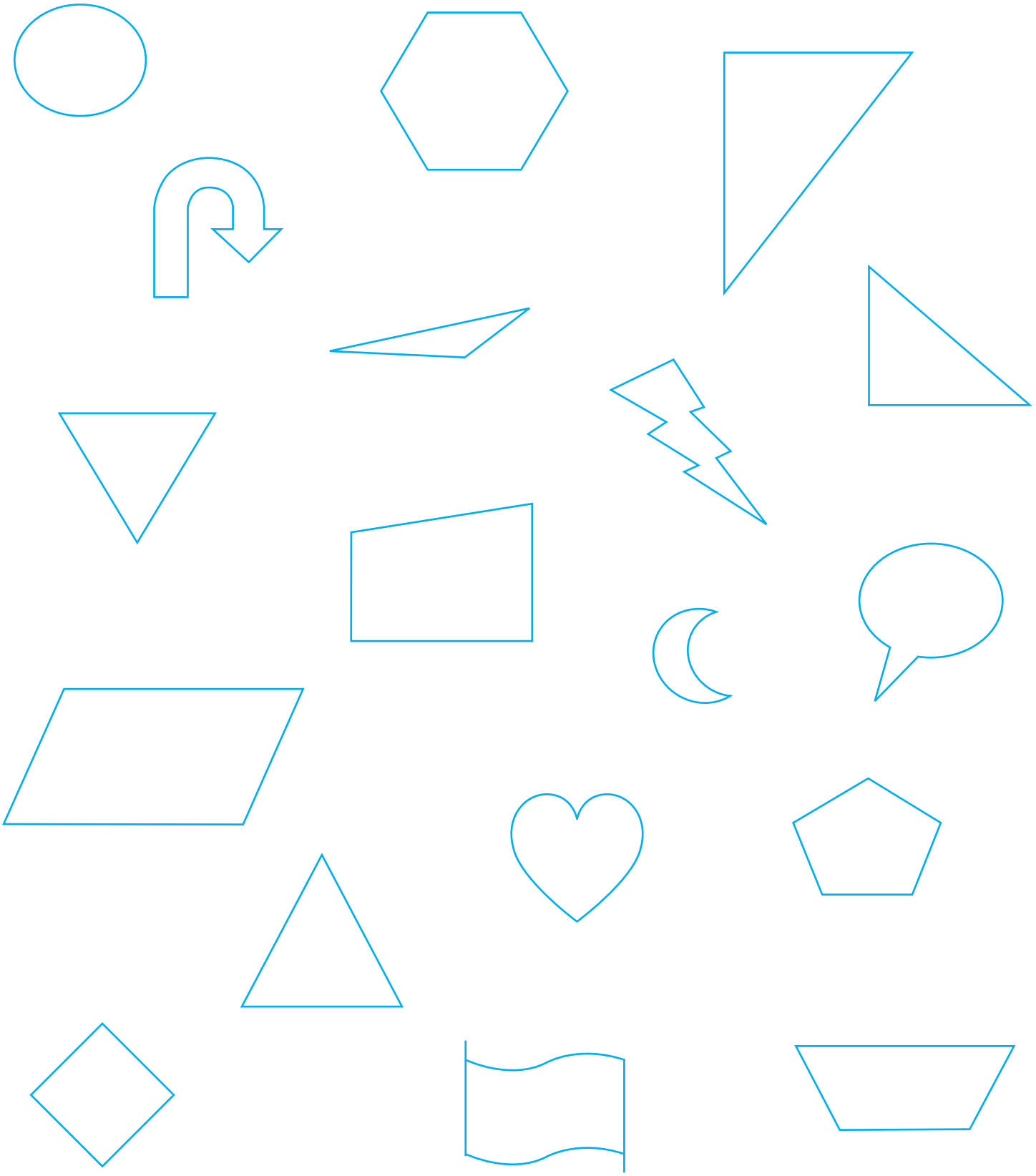

Encierra en un círculo las formas que no tienen líneas de simetría.

Día 3 (continuación)

1.

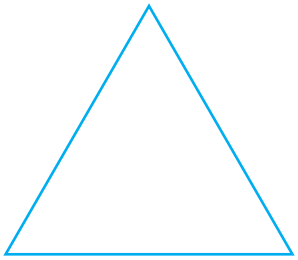

¿Cuántas líneas de simetría hay en un triángulo equilátero? Dibuja las líneas en el triángulo de abajo.

Hay _____ líneas de simetría en un triángulo equilátero.

2.

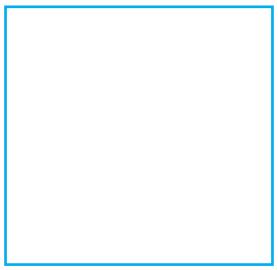

¿Cuántas líneas de simetría hay en un cuadrado? Dibuja las líneas en el cuadrado de abajo.

Hay _____ líneas de simetría en un cuadrado.

3.

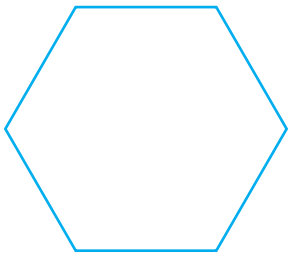

¿Cuántas líneas de simetría hay en un hexágono? Dibuja las líneas en el hexágono a continuación.

Hay _____ líneas de simetría en un hexágono.

4. ¿Qué patrón notas? *Sugerencia: compara el número de lados y el número de líneas de simetría.*

_____

_____

_____

_____

Día 4

Mira la lección **día 4**
hand2mind-link.com/M4W11D4

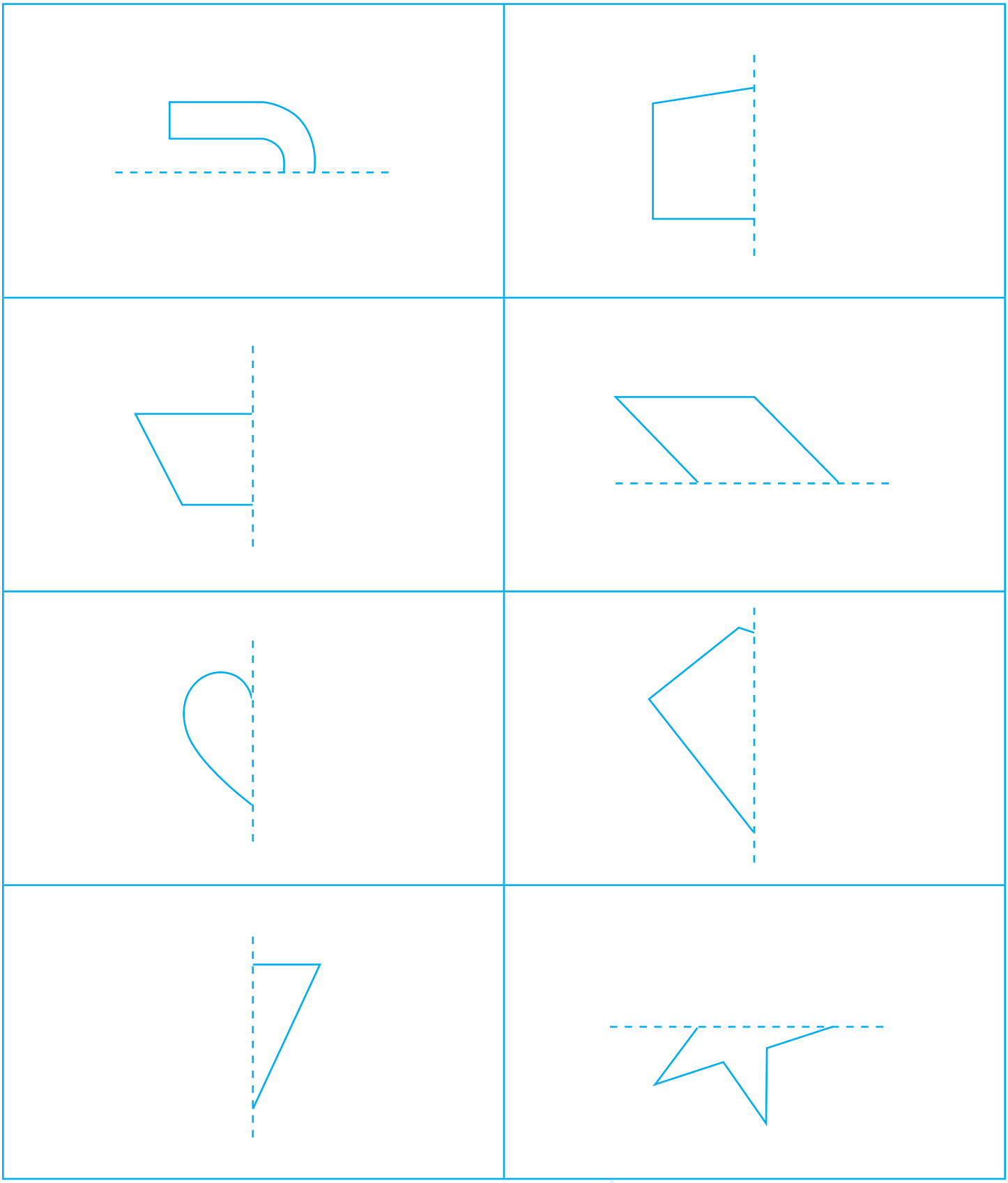

Dibuja el resto de la forma dada la línea de simetría a continuación.

Día 4 (continuación)

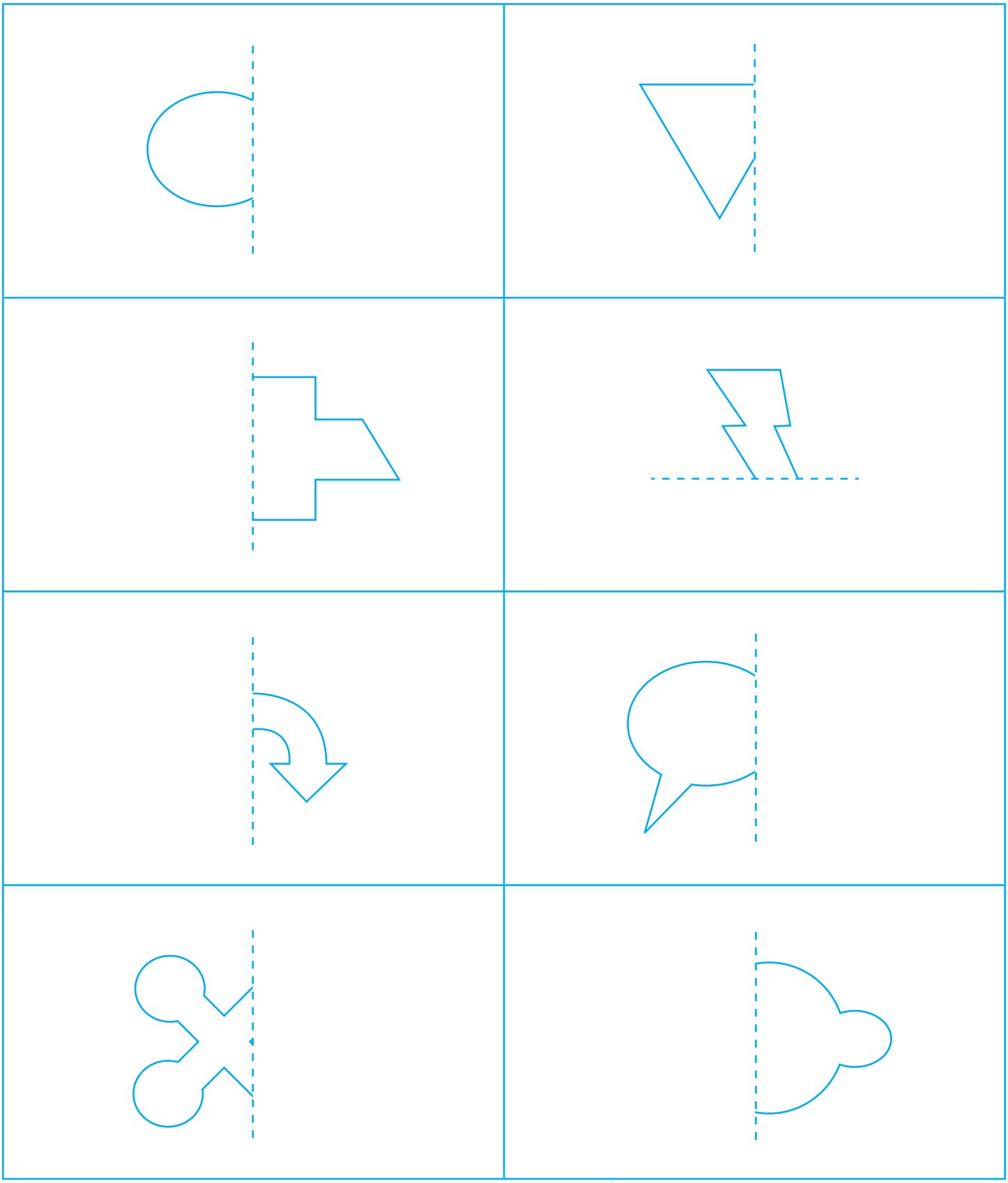

Dibuja el resto de la forma dada siguiendo la línea de simetría a continuación.

Día 5

Mira la lección **día 5**
hand2mind-link.com/M4W11D5

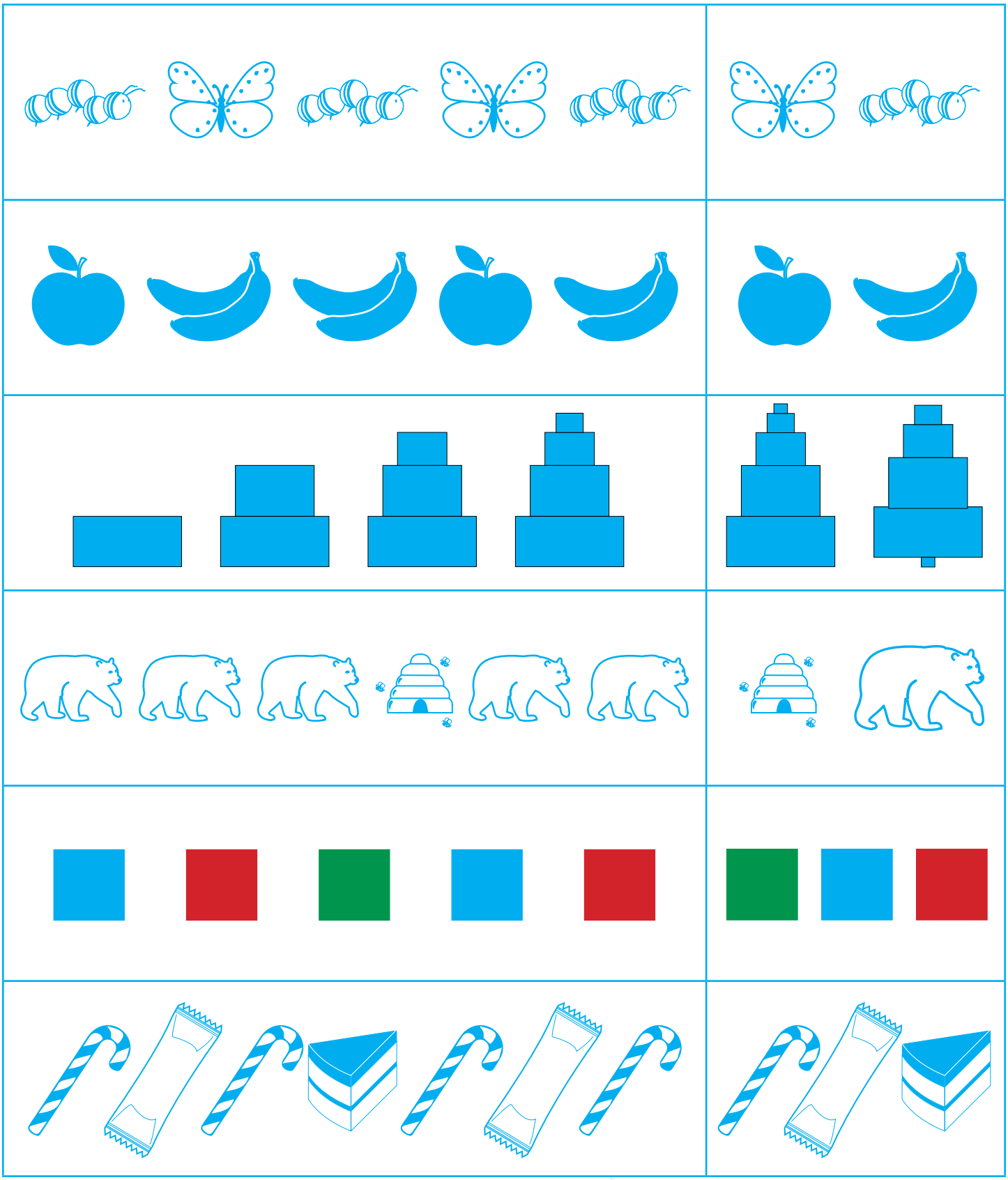

Encierra en un círculo la imagen que sigue en cada patrón repetitivo.

Día 5 (continuación)

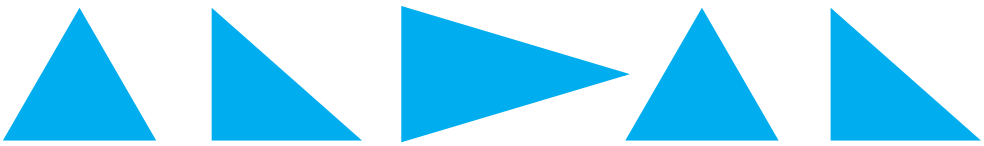

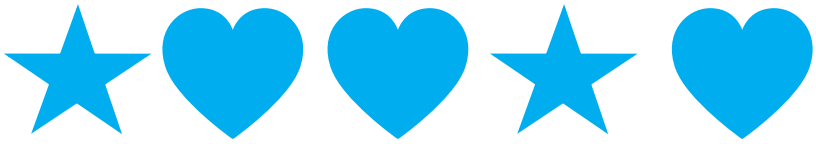

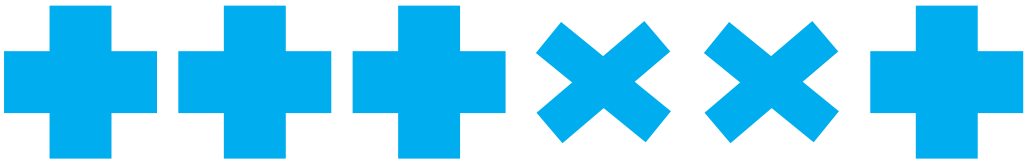

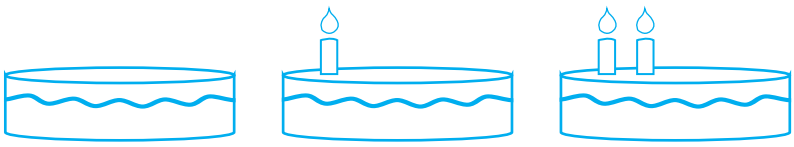

Dibuja las siguientes 5 formas de cada patrón en los cuadros vacíos.